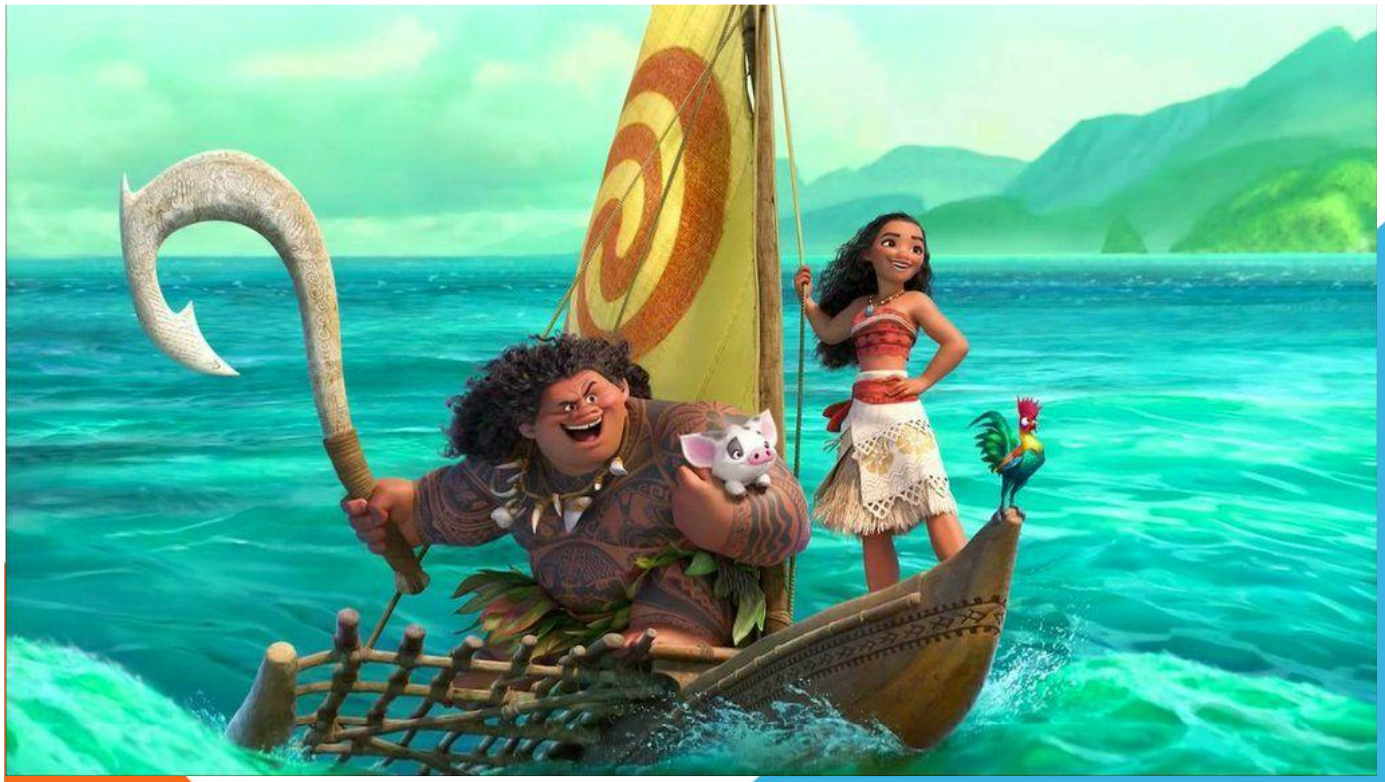

WAYFINDING WITH CODE

30 NOVEMBRE 2016

1°B plesso D. Fatale

Docente:Rosita Scaraglia

Quale percorso dovrà intraprendere l'imbarcazione guidata da Moana e Maui?

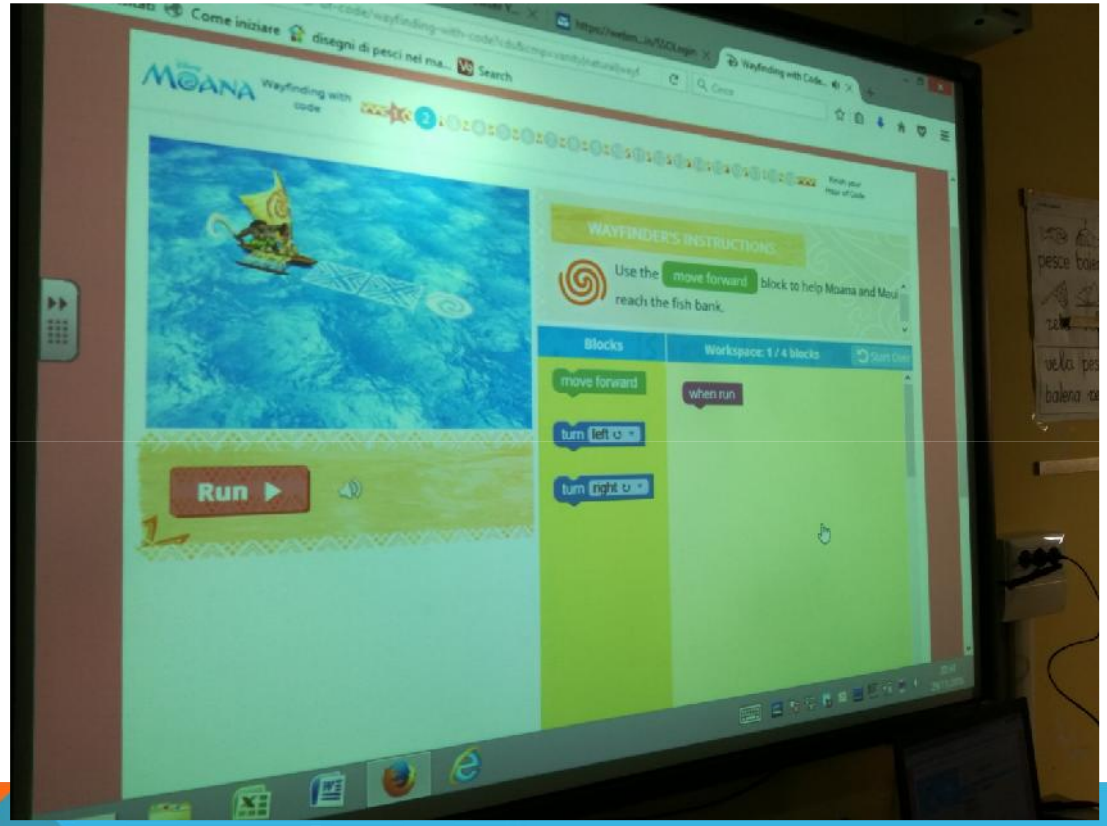

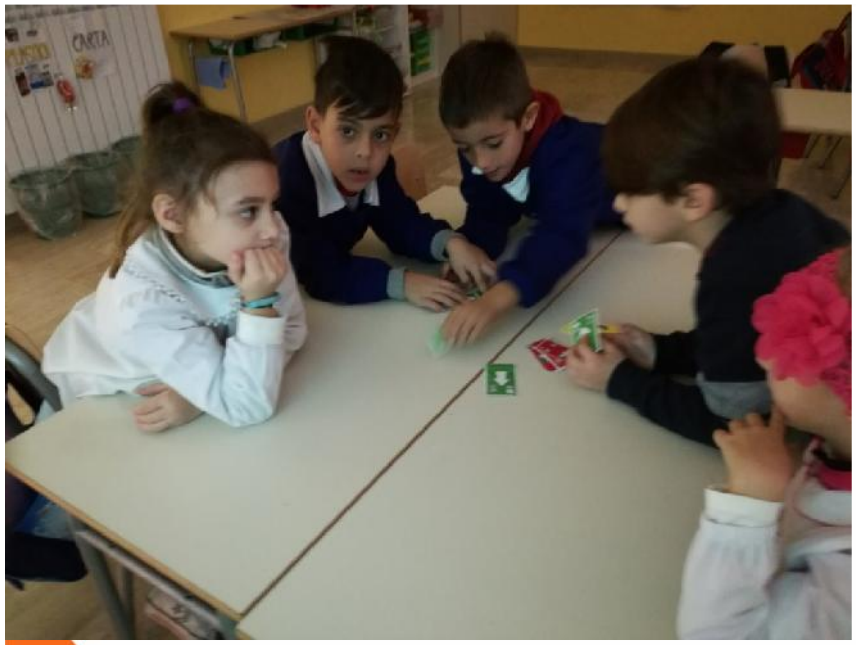

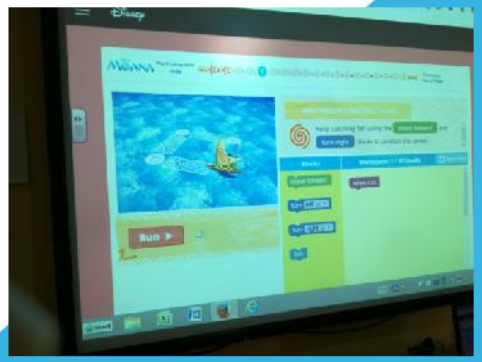

Il gioco prevede vari step, con percorsi e obiettivi sempre diversi.

Si decide di dividere il gruppo classe in tre squadre, da cinque o sei bambini.

Ad ogni squadre vengono distribuite le carte con le frecce direzionali di Cody Roby.

Attraverso le carte direzionali, le squadre devono ricostruire il percorso giusto dell'imbarcazione.

Suggerimento: Trovare la soluzione al quesito iniziale, cercando di risolvere un passaggio alla volta e ascoltare le idee di ogni compagno della squadra.

Le tre squadre

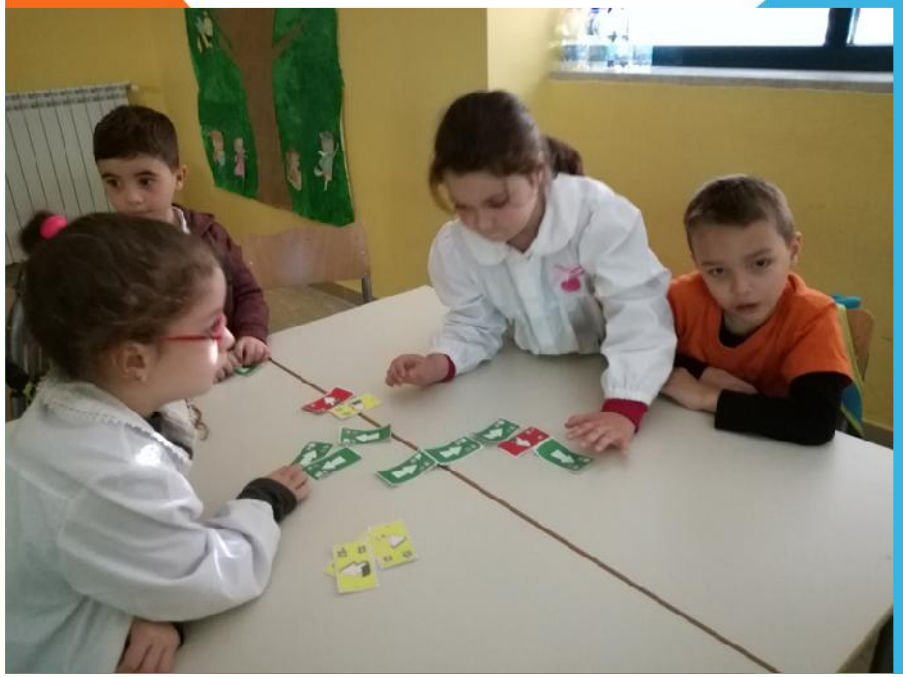

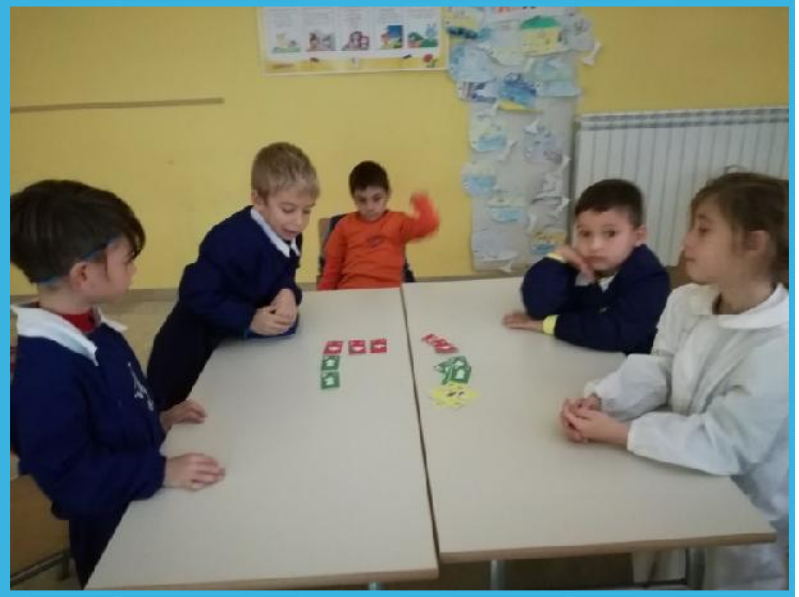

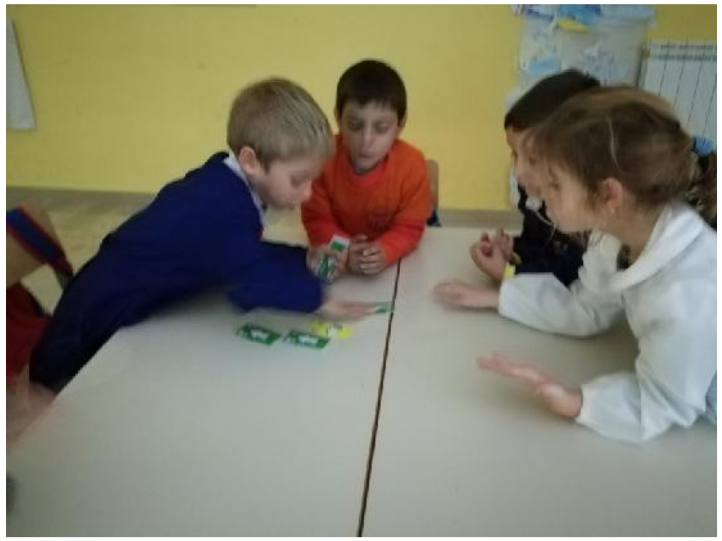

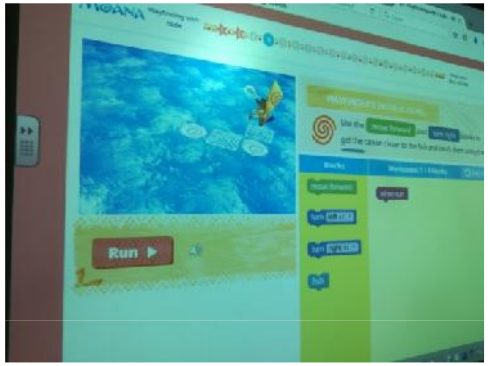
Run

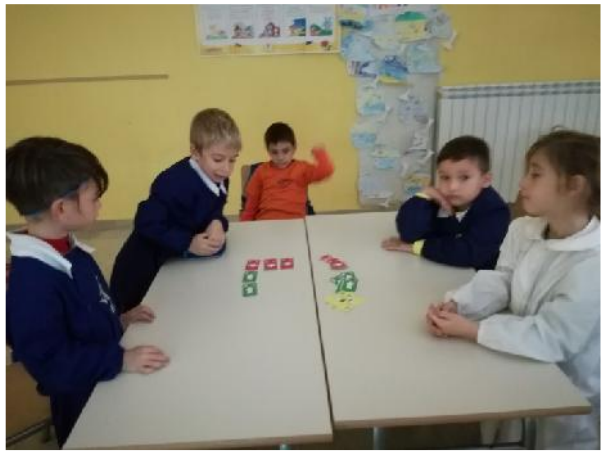

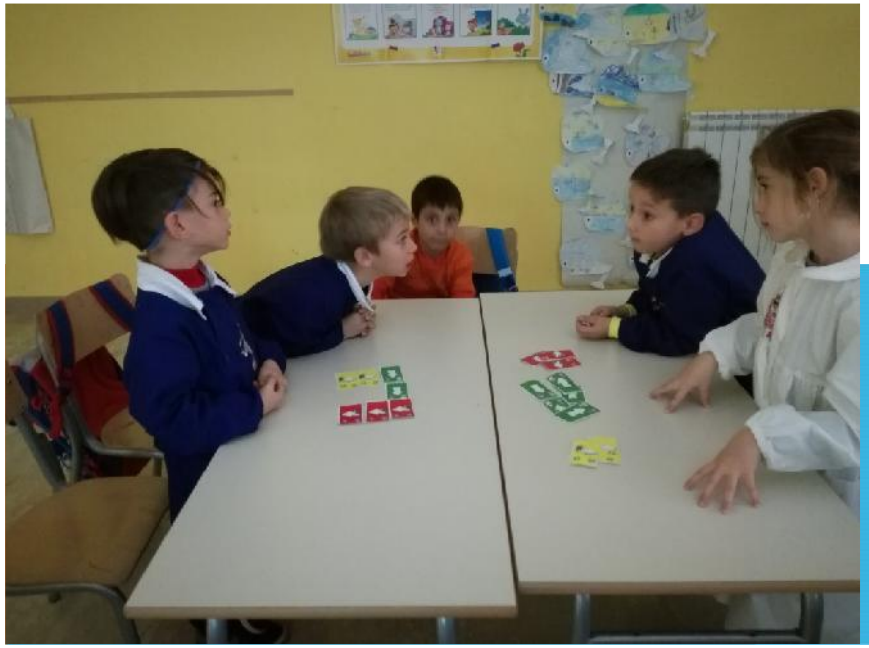

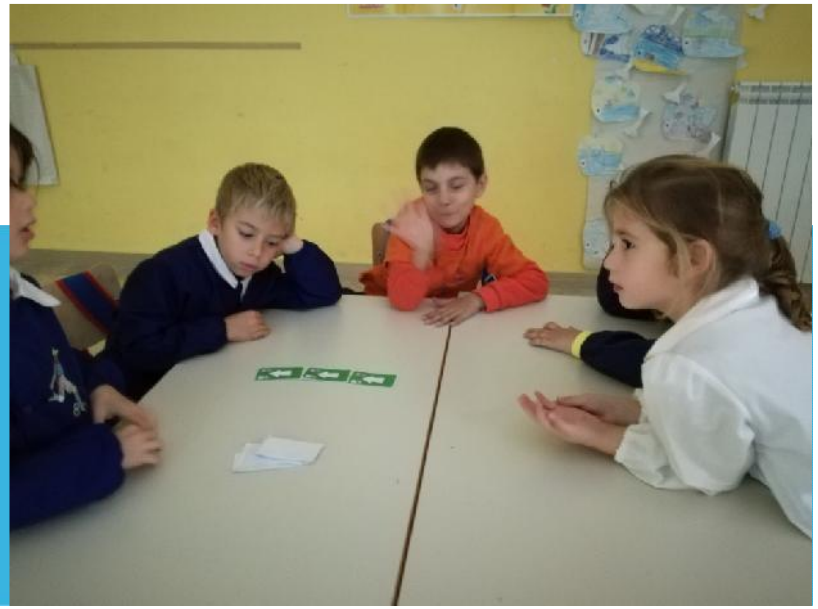

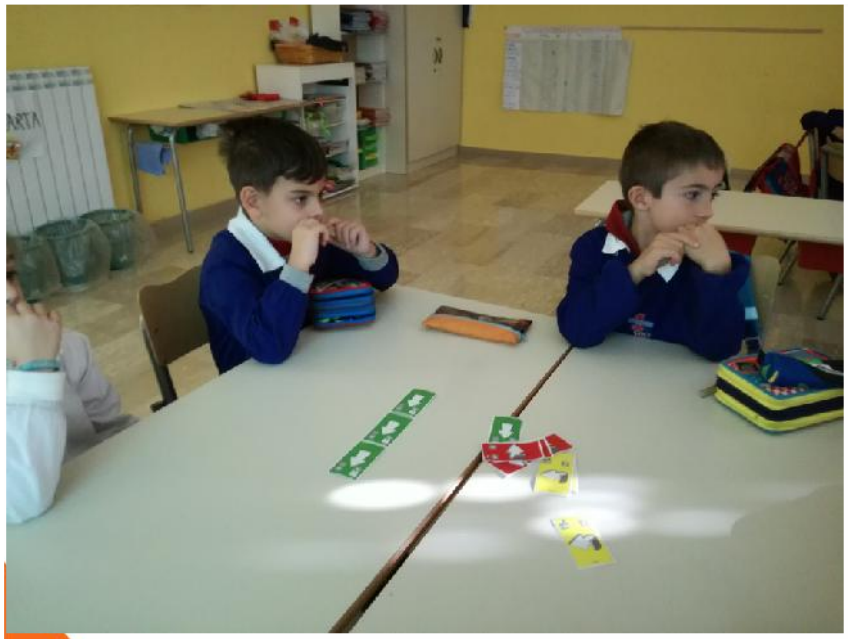

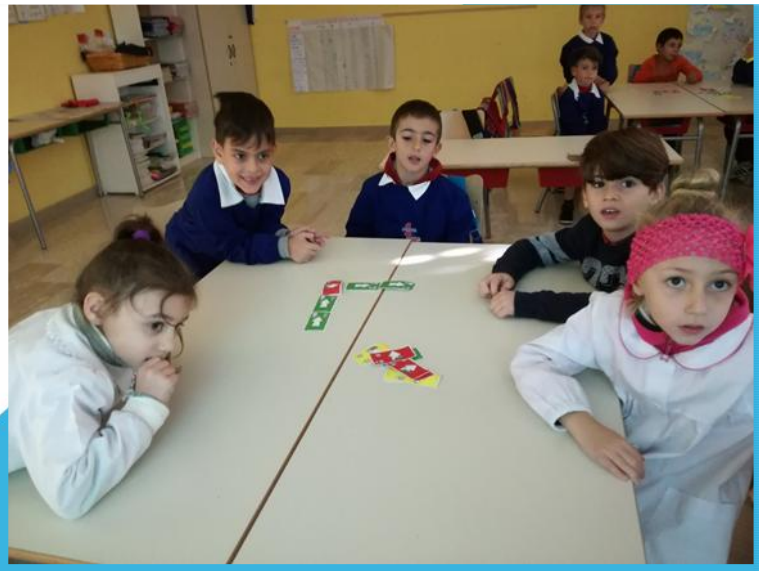

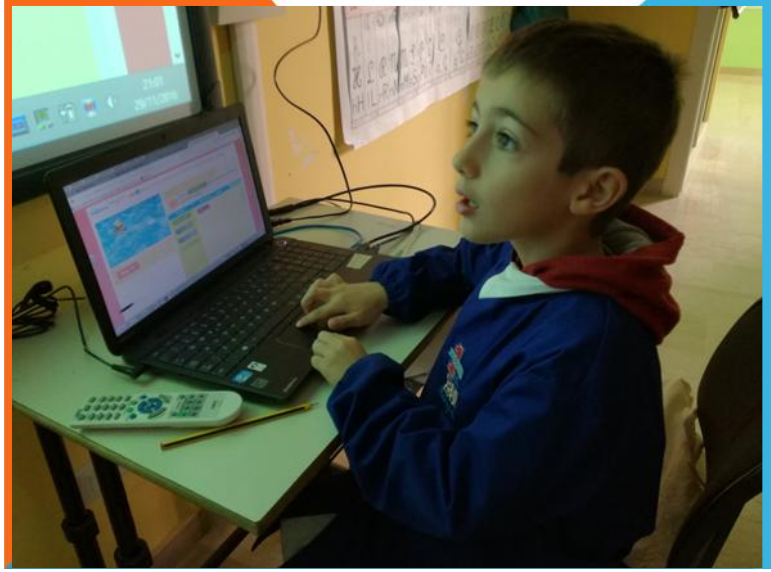

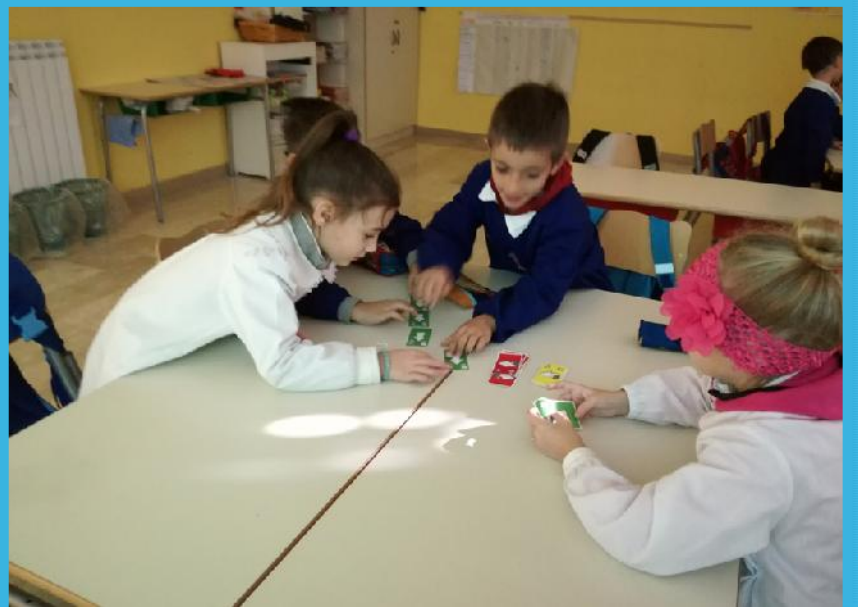

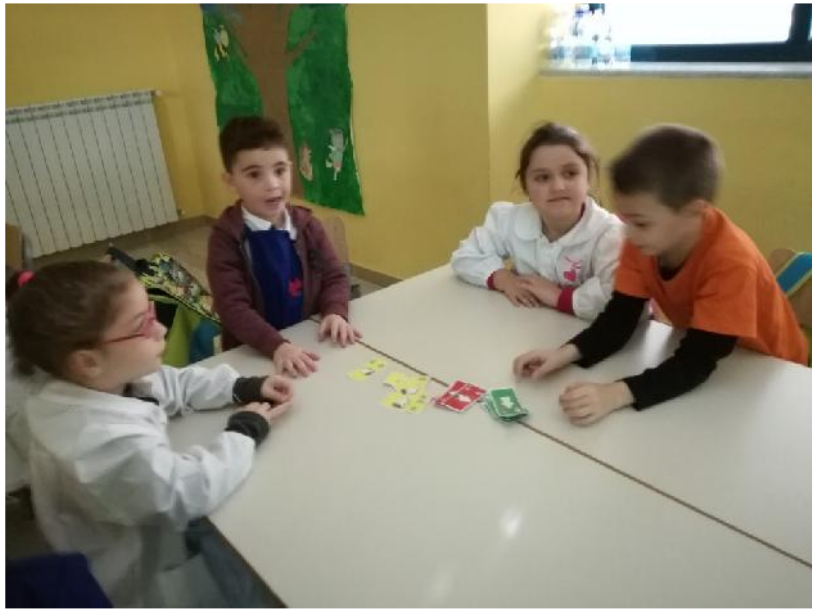

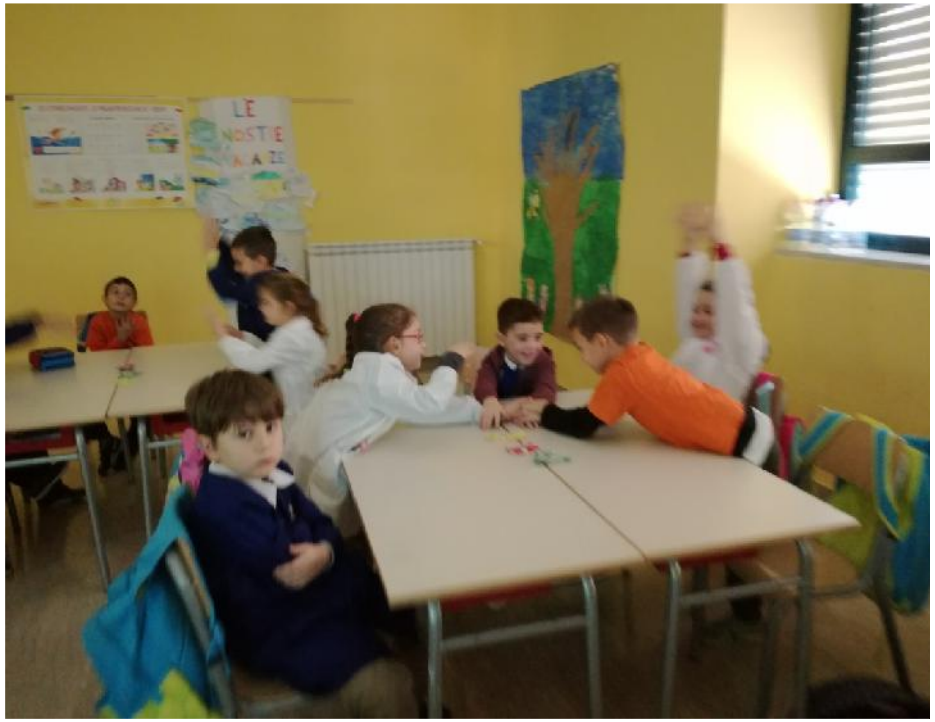

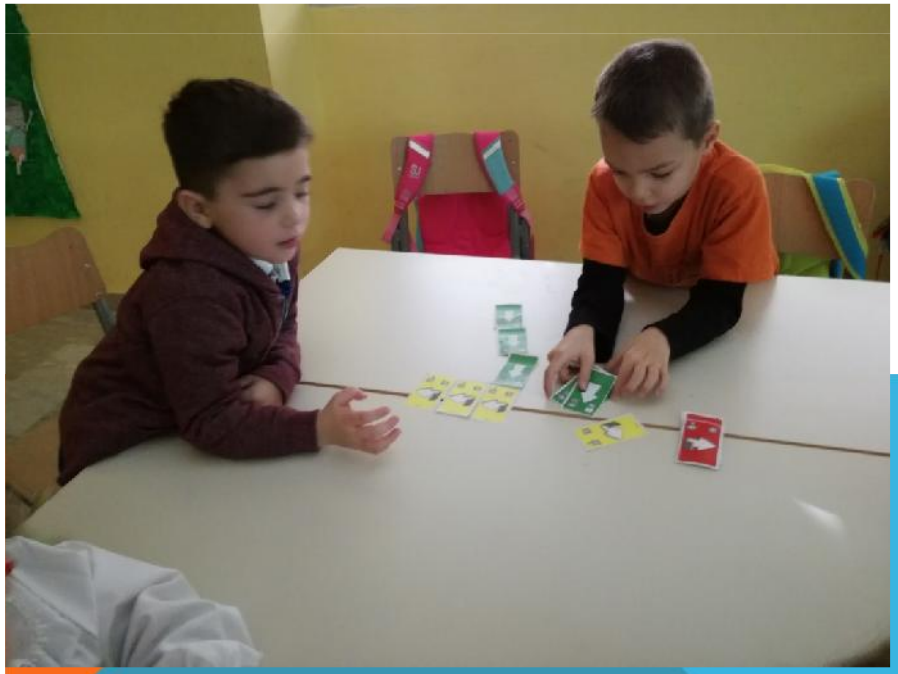

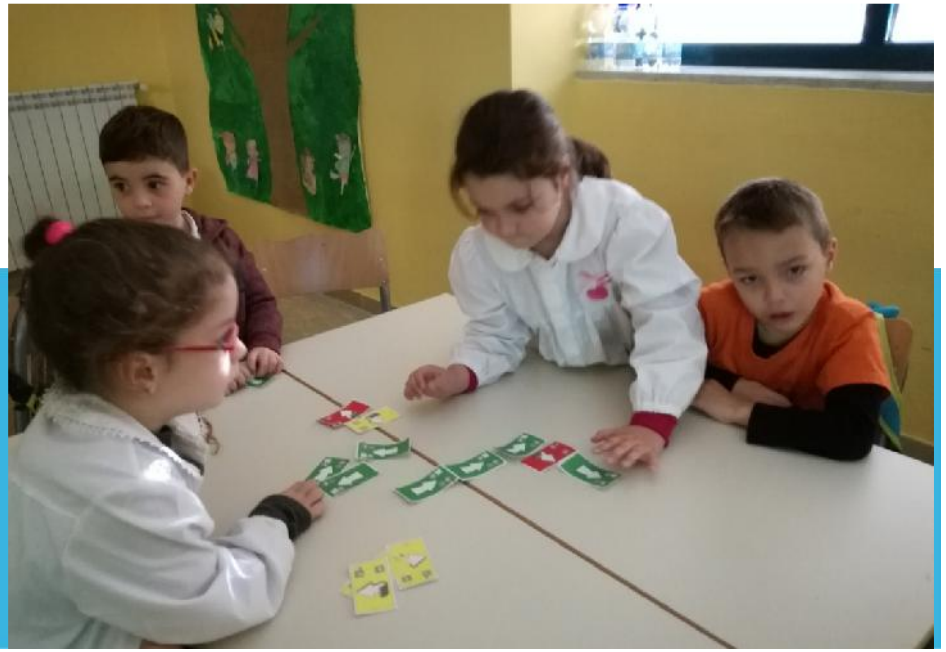

VERIFICHIAMO LE NOSTRE IPOTESI

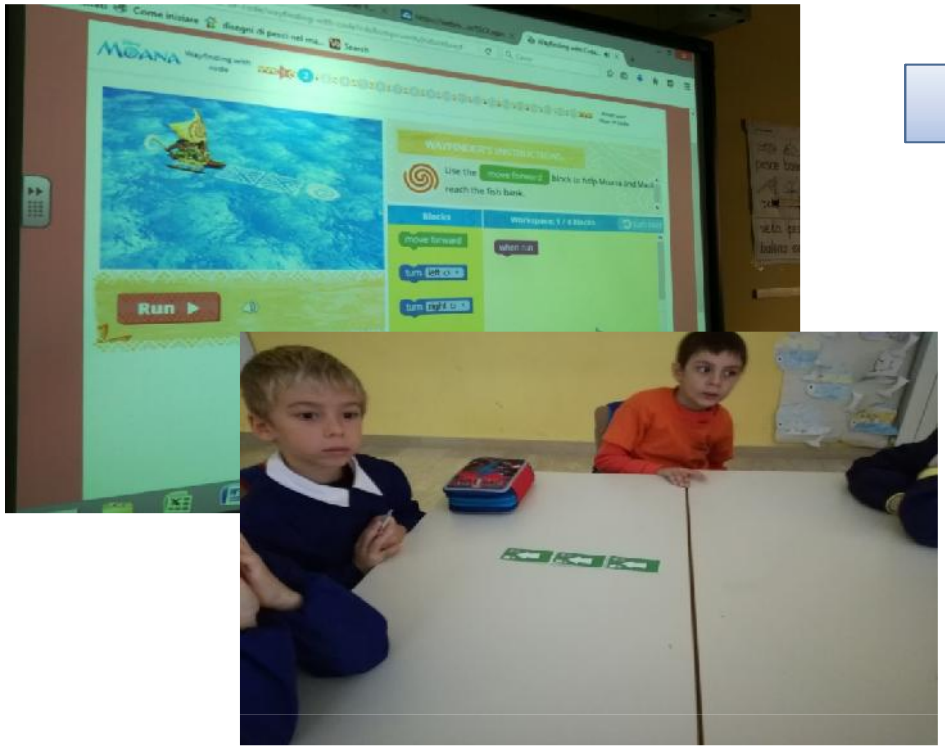

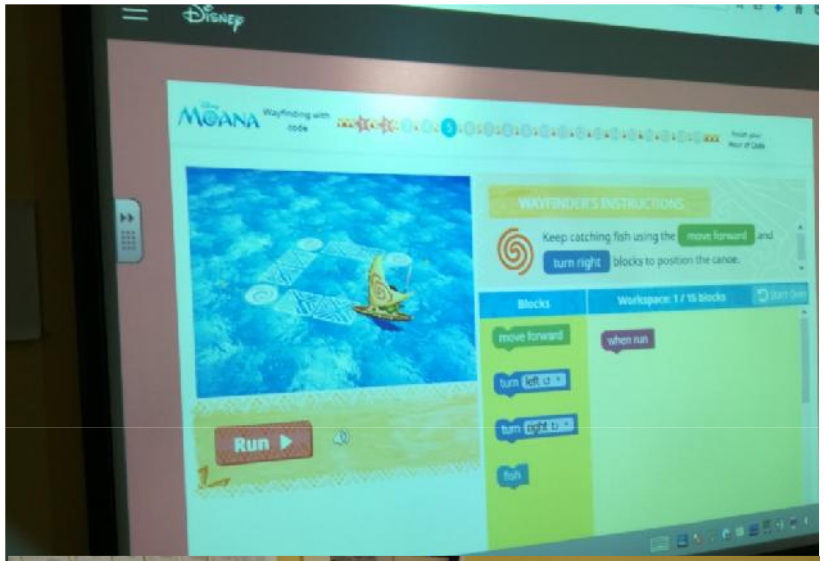

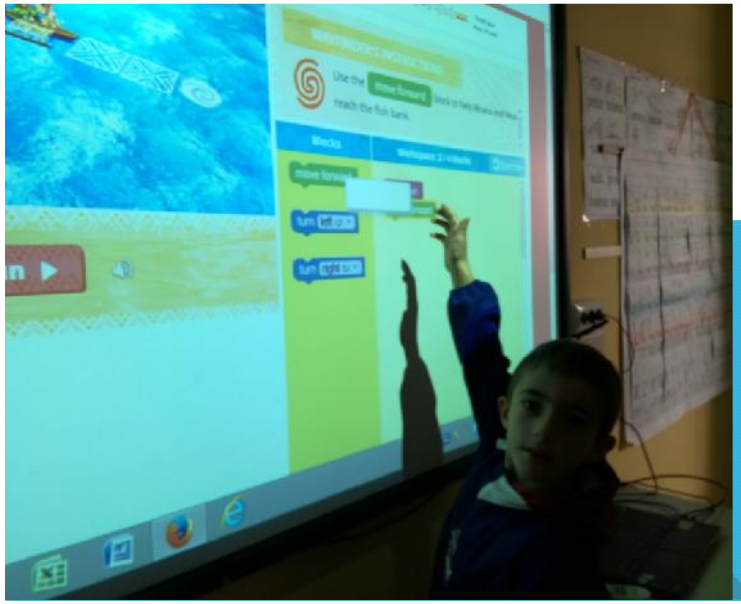

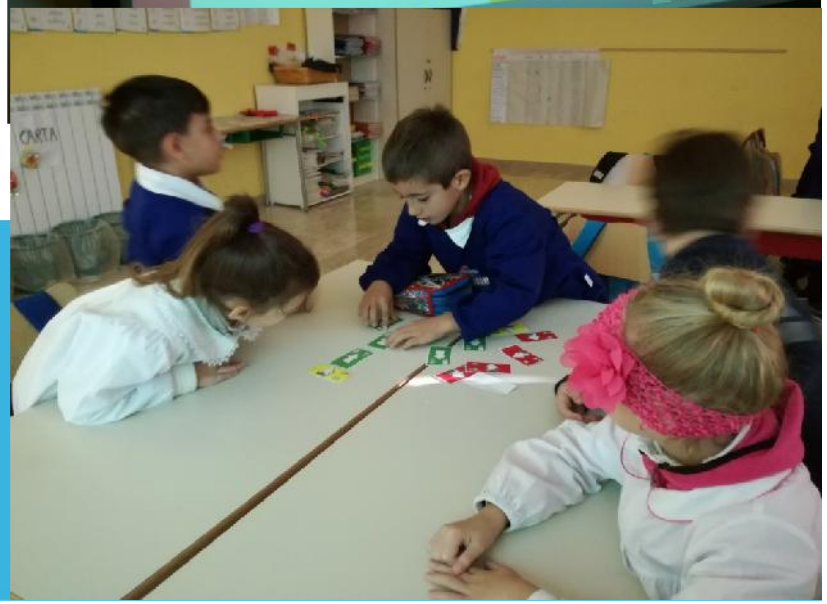